Dirección General de Escuelas
GOBIERNO DE MENDOZA

COMUNIDAD de Aprendizaje

Imprimible: Actividades para seguir aprendiendo

TANGRAM

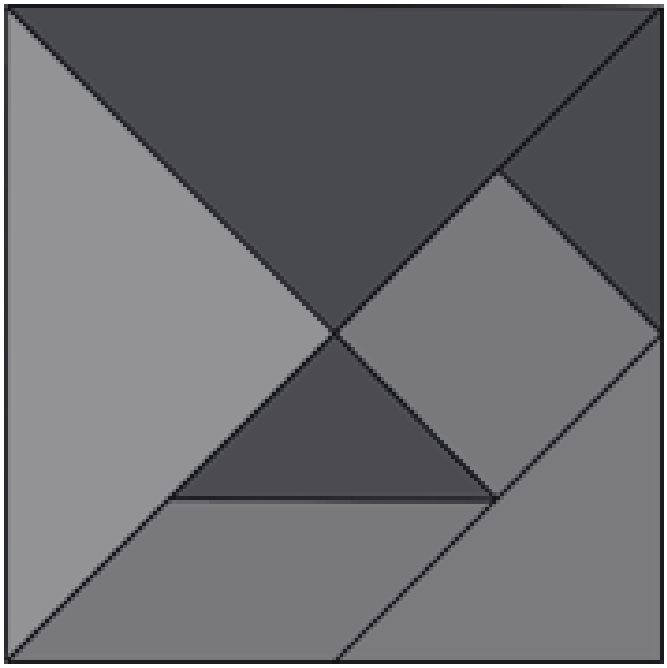

Actividad 2

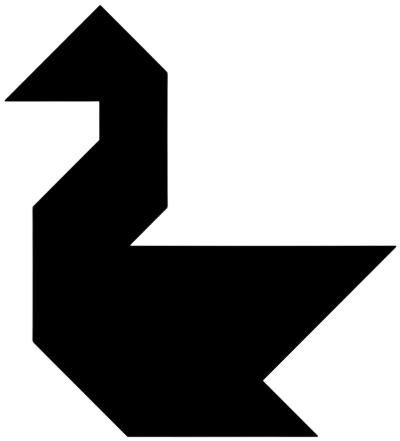

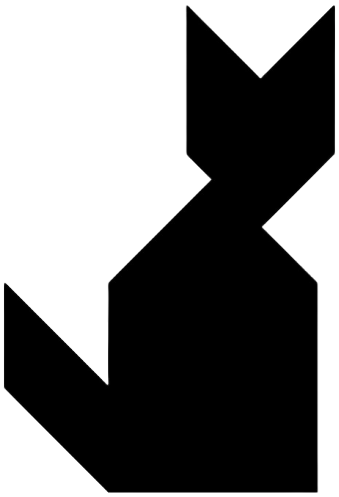

Actividad 9

	Triángulo grande	Triángulo grande	Triángulo grande	Cuadrado	Paralelogramo
a)	1				
b)		1			
c)			1		
d)				1	
e)					1

ARMADO DE FIGURAS

Actividad 2: Partidas simuladas

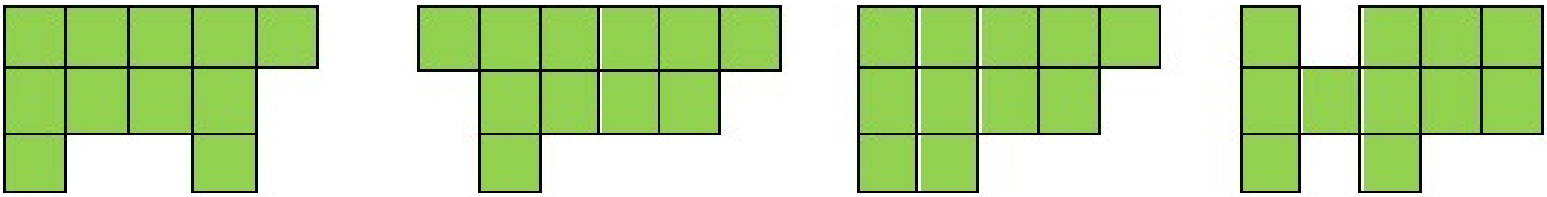

Actividad 4

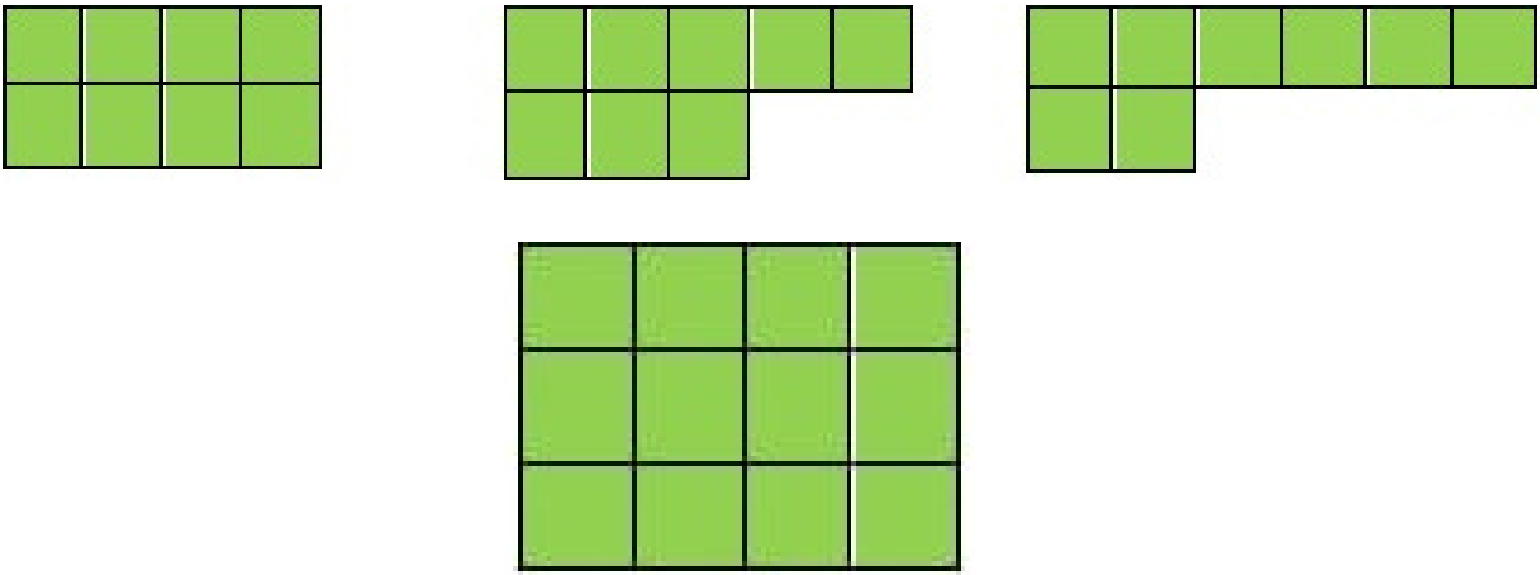

Actividad 5

Carta de Área	Julieta y Marina	Pedro y Nahuel	Ganó	Puntaje J y M	Puntaje P y N
8	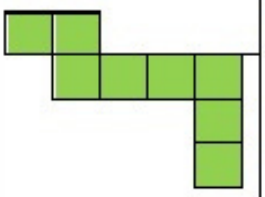	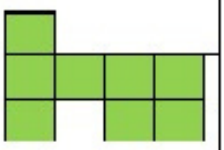			
12	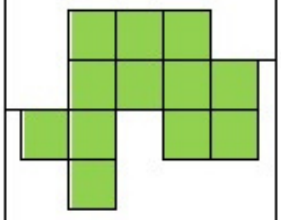		Pedro y Nahuel		
6			Empate		
7			Julieta y Marina		

Actividad 6

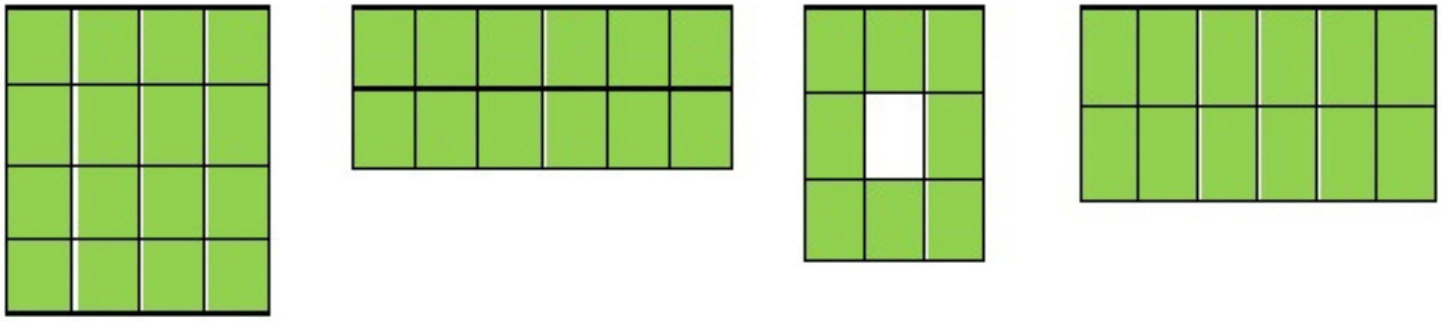

Área 16	Área 12	Área 8	Área 7

Actividad 7

Carta de Área	Pedro y Nahuel	Julieta y Marina	Ganó	Puntaje J y M	Puntaje P y N
14	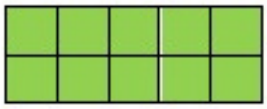	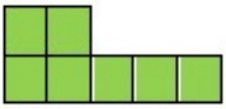			
10	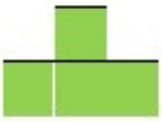		Pedro y Nahuel		
12			Empate		
8			Julieta y Marina		

GEOPLANO

Actividad 1:

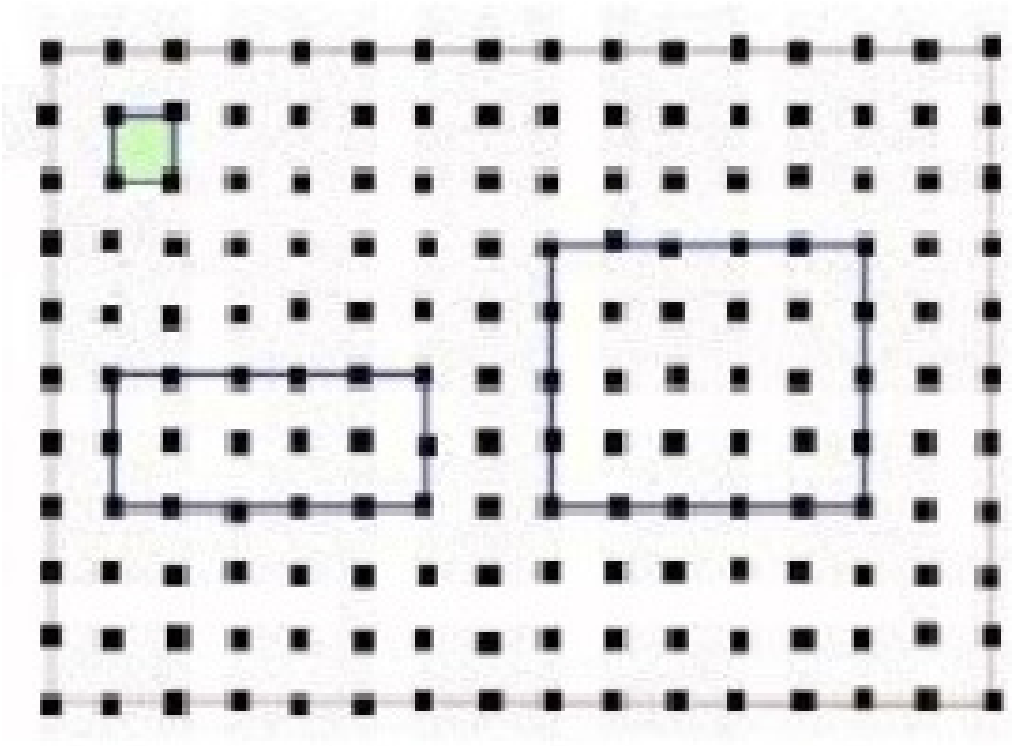

Determinar el perímetro y el área de los rectángulos.

Actividad 2: Representa en el geoplano el contorno de rectángulos de área 24. ¿Cuántos rectángulos pudiste armar? ¿cuánto mide el perímetro de cada uno? Completa la tabla.

Representación del rectángulo	Perímetro	Área
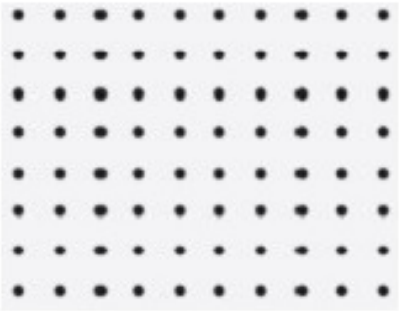		
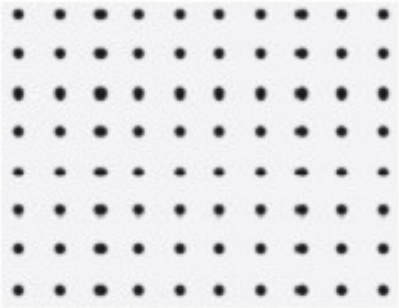		

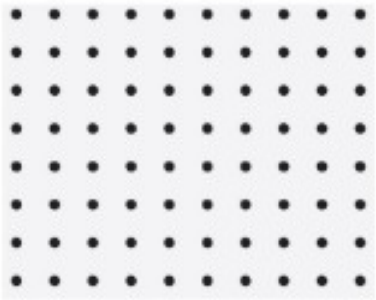		
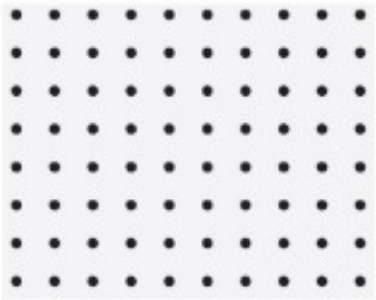		
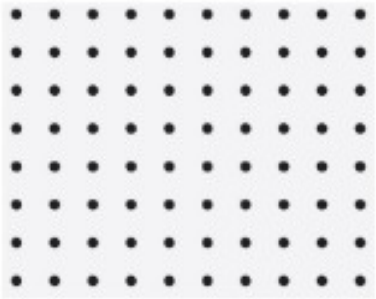		

- **Representa en el geoplano el contorno de rectángulos de perímetro 18. ¿Cuántos rectángulos pudiste armar? ¿cuánto mide el área de cada uno? Completa la tabla.ad 3**

Dirección General de Escuelas
GOBIERNO DE MENDOZA

COMUNIDAD de Aprendizaje

Representación del rectángulo	Perímetro	Área
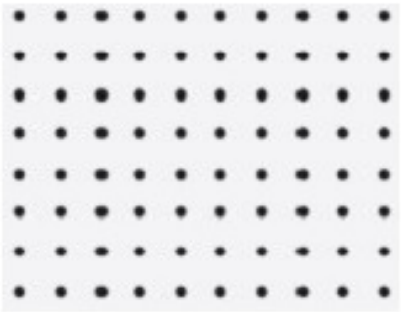		
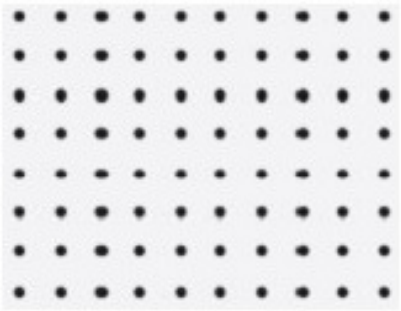		

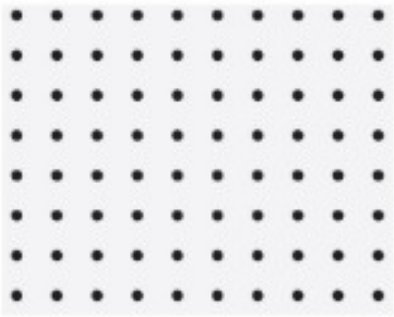		
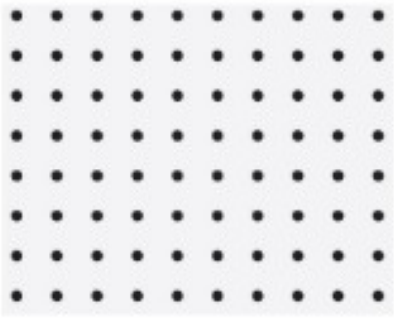		
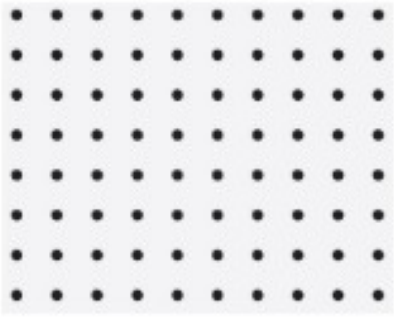		

Actividad 3:

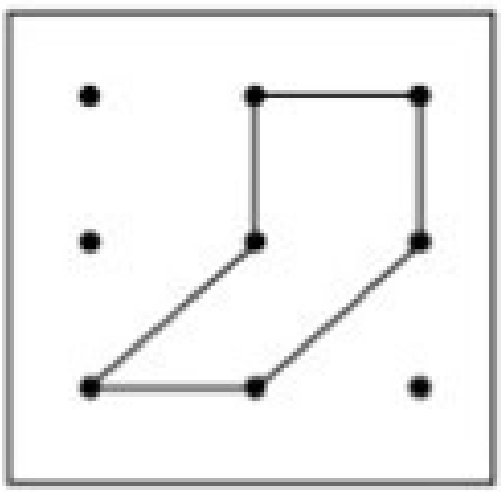

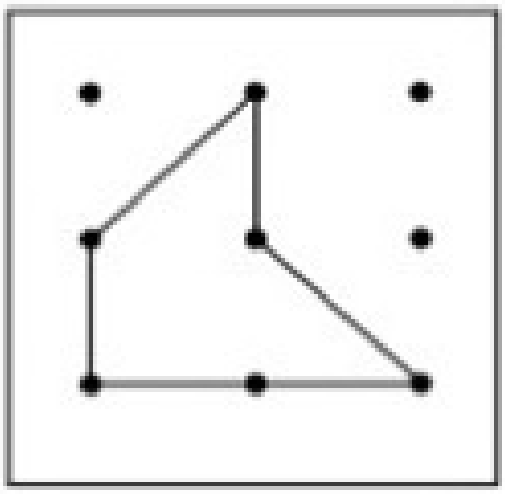

Explica por qué cada una de las siguientes figuras tienen área 2.

- **Busca los contornos todas las figuras que puedas de área 2. Registra tus hallazgos en un papel cuadriculado. Compara las respuestas con las de tus compañeros. ¿Quién encontró más?**